Les nombres jusque 5

1.

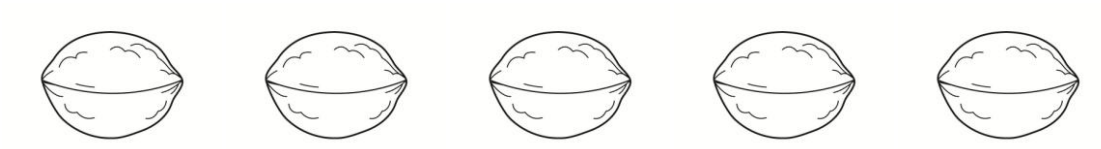

Compte le nombre d'objets que tu vois.

Je vois ..... noix.

2.

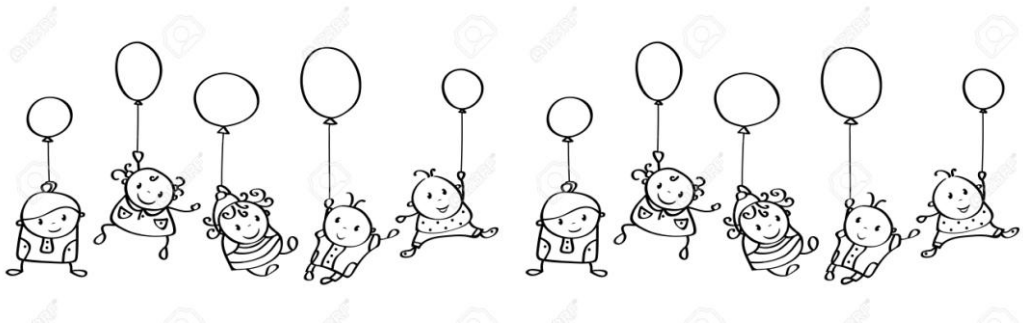

Entoure les ballons par groupes de 3.

J'ai fait ..... groupes de 3 ballons et il reste ..... ballon.

3.

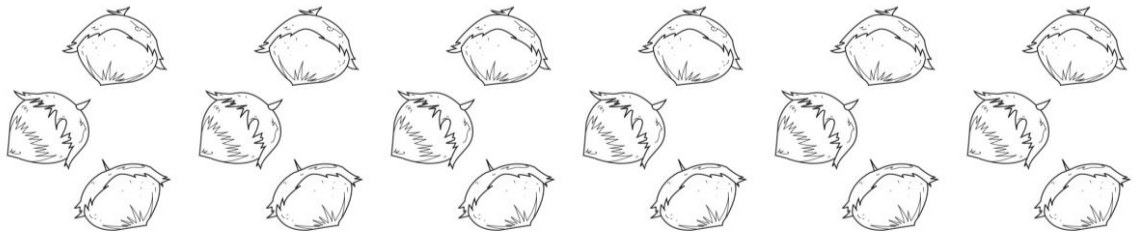

Fais des ensembles de 5.

J'ai fait ..... ensembles de 5 noisettes et il en reste ..... .

4. Complète pour avoir :

4 pommes	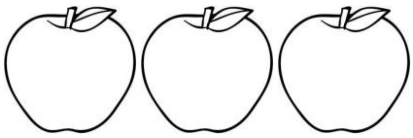
3 mains	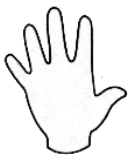
5 balles	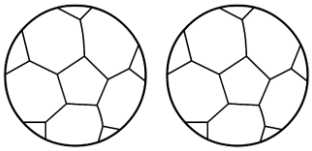

5.

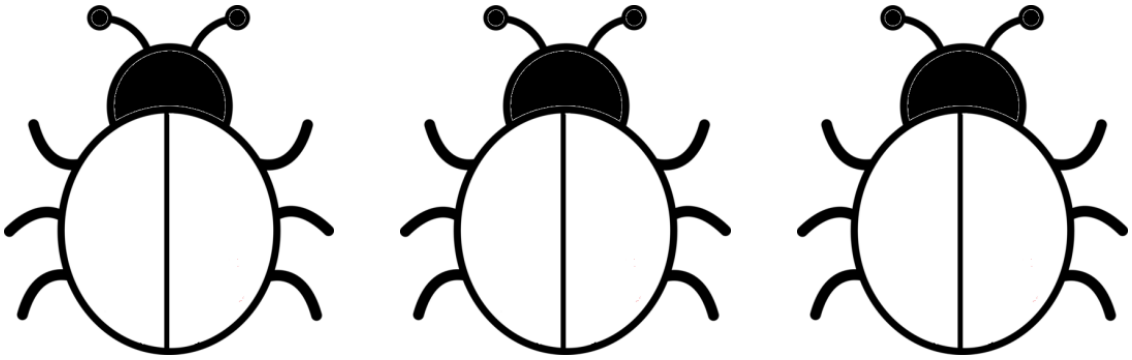

Chaque coccinelle doit avoir 5 points. Trouve 3 manières différentes !

....

..... + ... = 5 ..... + ... = 5 ..... + ... = 5